Pracovní list

Číselné osy 1 .. 10 – varianta 2

Napiš číslo, jaké je ukázané na číselné ose

Číselná osa	Číslo
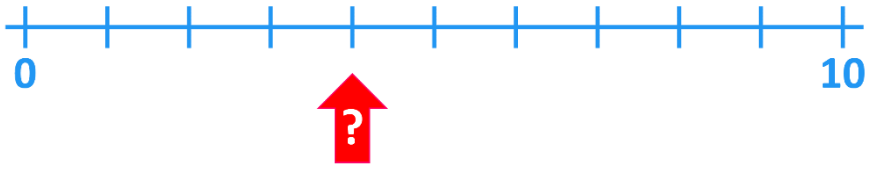	
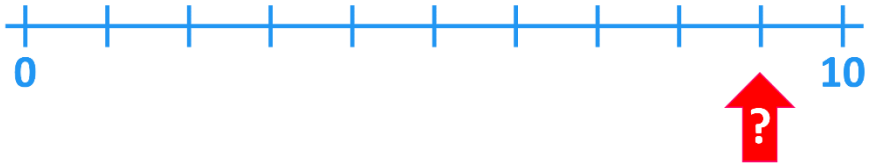	
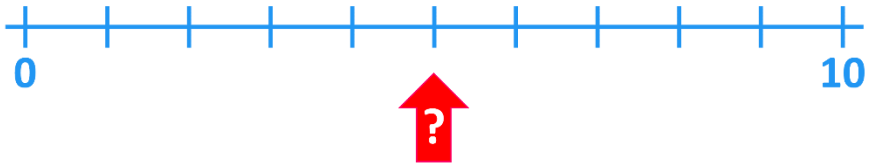	
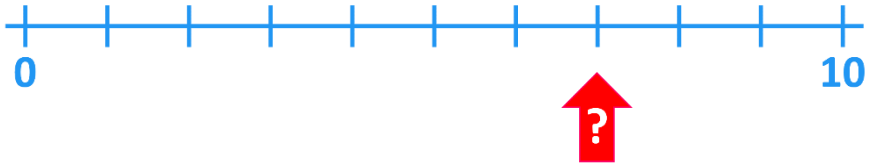	
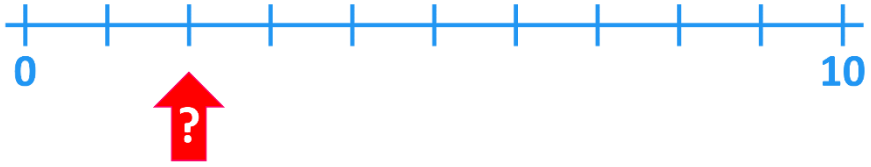	

Pracovní listy EDUnino jsou zdarma k dispozici na stránce
https://www.matematika.edunino.online/temata-matematiky
Stahujte si zdarma aplikaci pro trénování matematiky!

Verze pracovního listu: 23.02.1